Nesne Sayılarını Bulalım

1 . Verilen nesnelerin sayılarını altlarına yazalım.

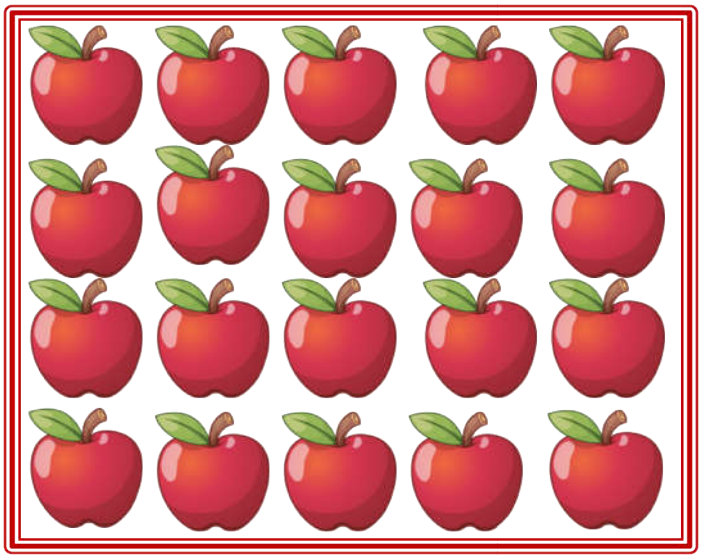

Elma Sayısı : .....

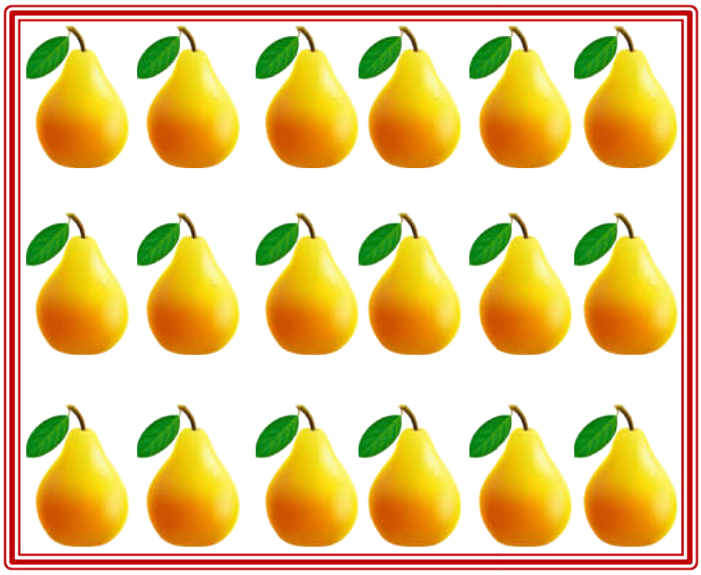

Armut Sayısı : .....

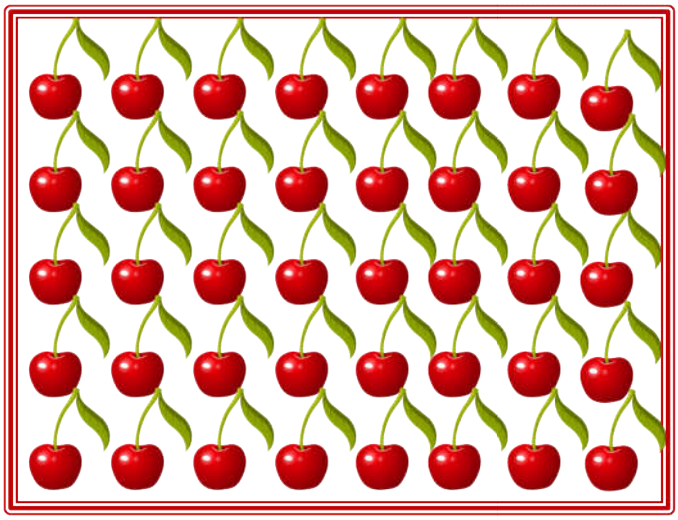

Kiraz Sayısı : .....

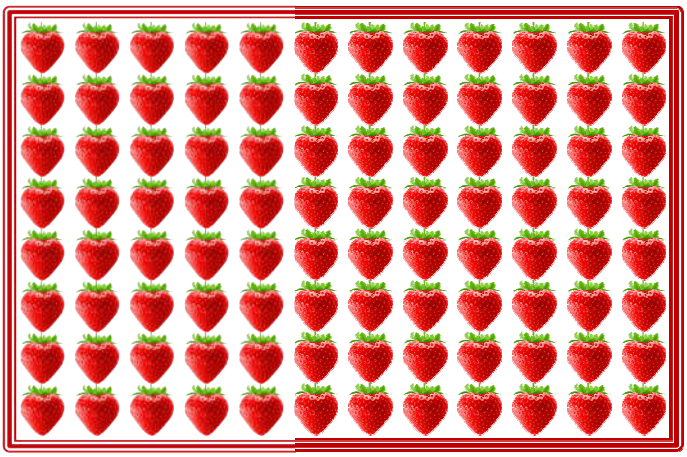

Çilek Sayısı : .....

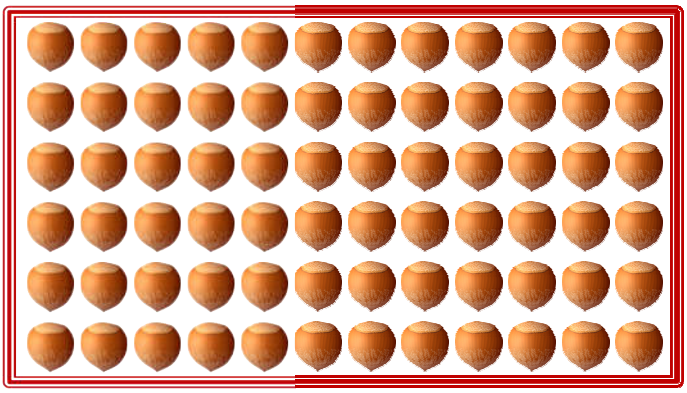

Fındık Sayısı : .....

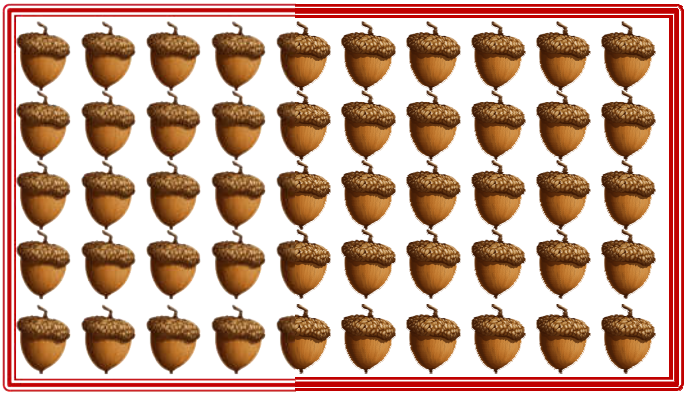

Fındık Sayısı : .....

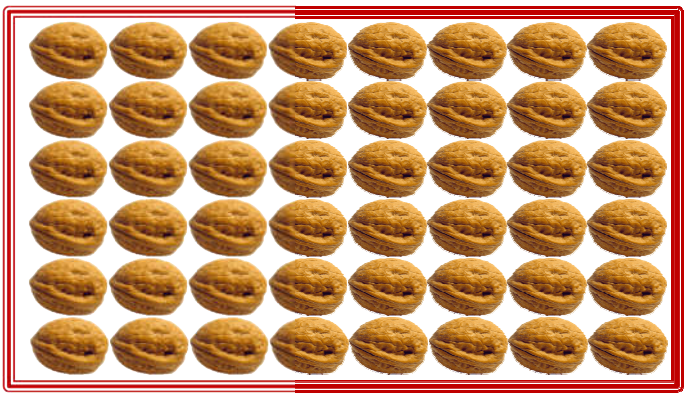

Ceviz Sayısı : .....

2.

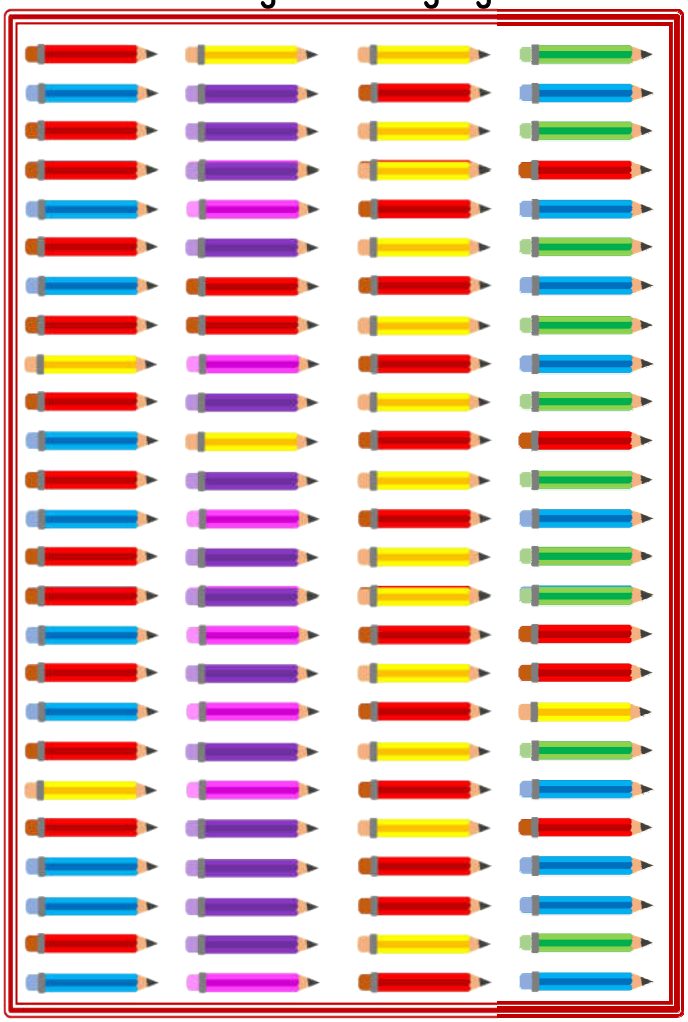

Kalemlerin sayısını tabloya yazınız.

Aşağıdaki tabloyu tamamlayınız.

	Sayısı
	.....
	.....
	.....
	.....
	.....
	.....
Toplam	.....

3. Aşağıda tabloda unutulan sayıları yazınız.

1	2		4	5		7	8		10
11		13	14		16	17		19	20
	22	23		25	26		28	29	

4. Aşağıda belirtilen sayılardan başlayarak birer ritmik sayma yazalım.

11									
27									
35									
43									
56									
78									
89									
63									

5. Aşağıdaki tabloyu verilmeyen sayıları yazarak tamamlayınız.

1	2					7	8	9	10
11		13	14		16		18		
			24			27	28		30
		33		35		37		39	
61					66				
71							78		
					86				
	92	93							100

6. Verilen sayıdan başlayarak birer birer yazarak tabloyu tamamlayınız.

43						
34						
92						
21						
53						
64						
11						
84						