1 .

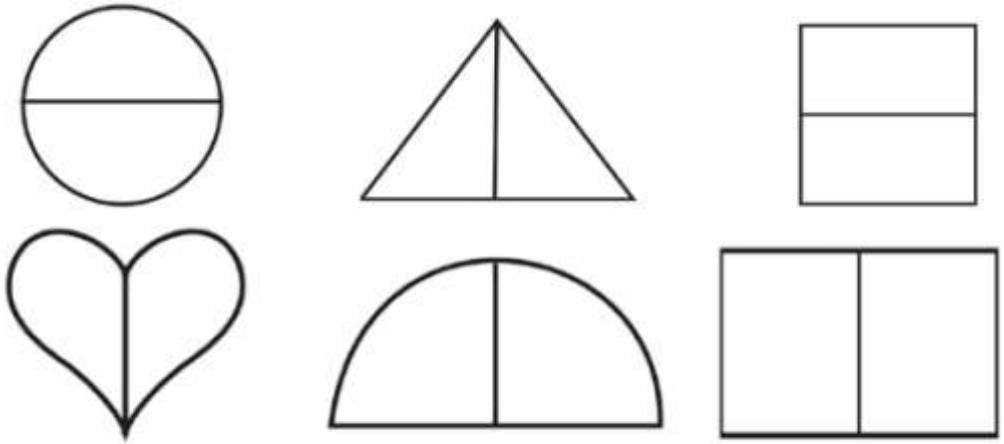

Aşağıdaki şekillerin yarısını boyayınız.

2.

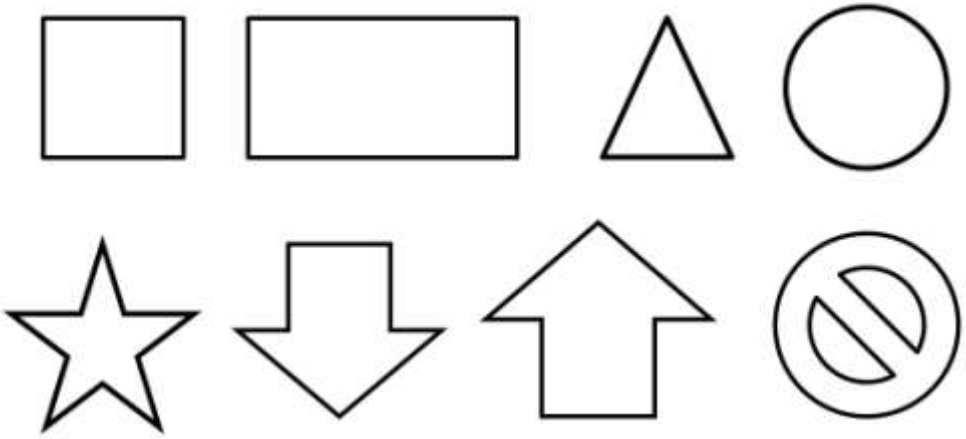

Aşağıdaki şekillerin yarısını çizip boyayınız.

3.

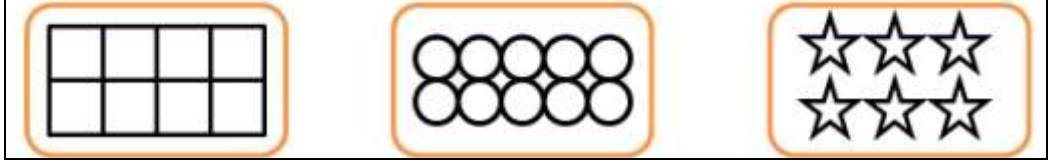

Aşağıdaki çoklukların yarısını boyayınız.

3.

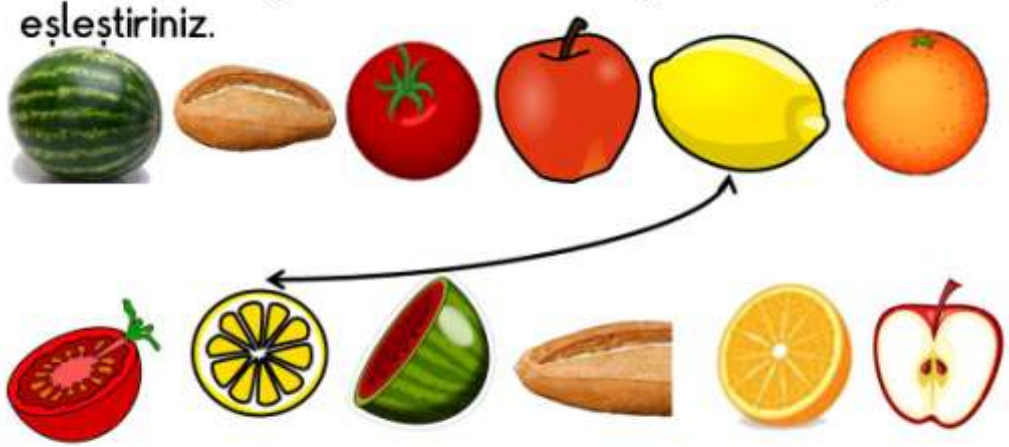

Aşağıdaki yarımları örnekteki gibi bütünleriyle eşleştiriniz.

4.

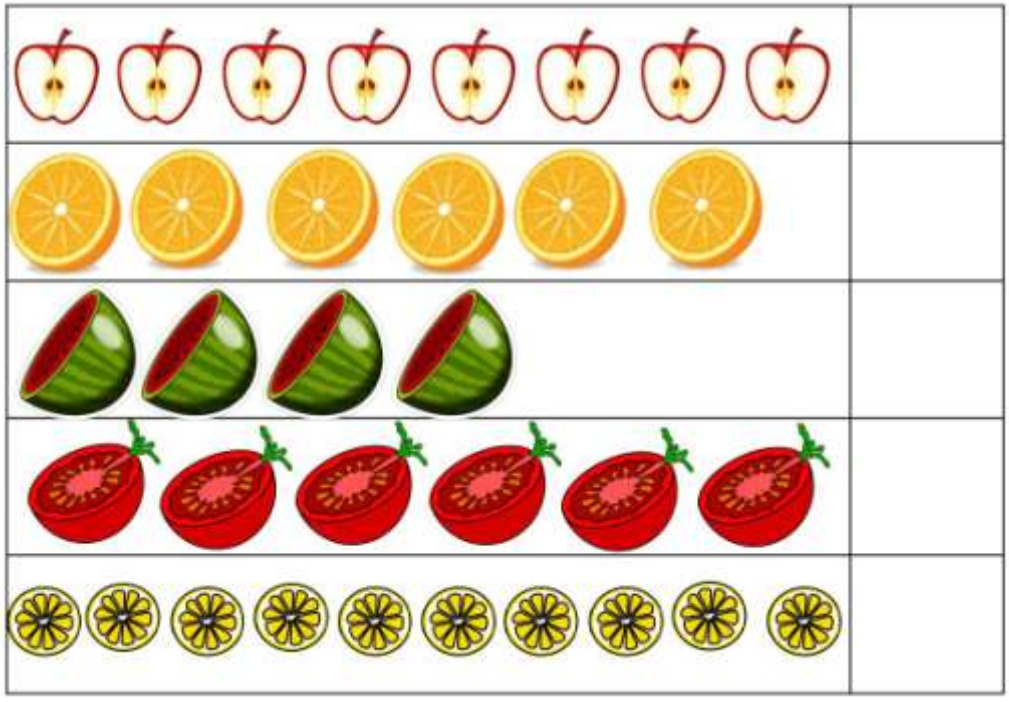

Aşağıdaki yarımların oluşturduğu bütünlerin sayısını yazınız.

5.

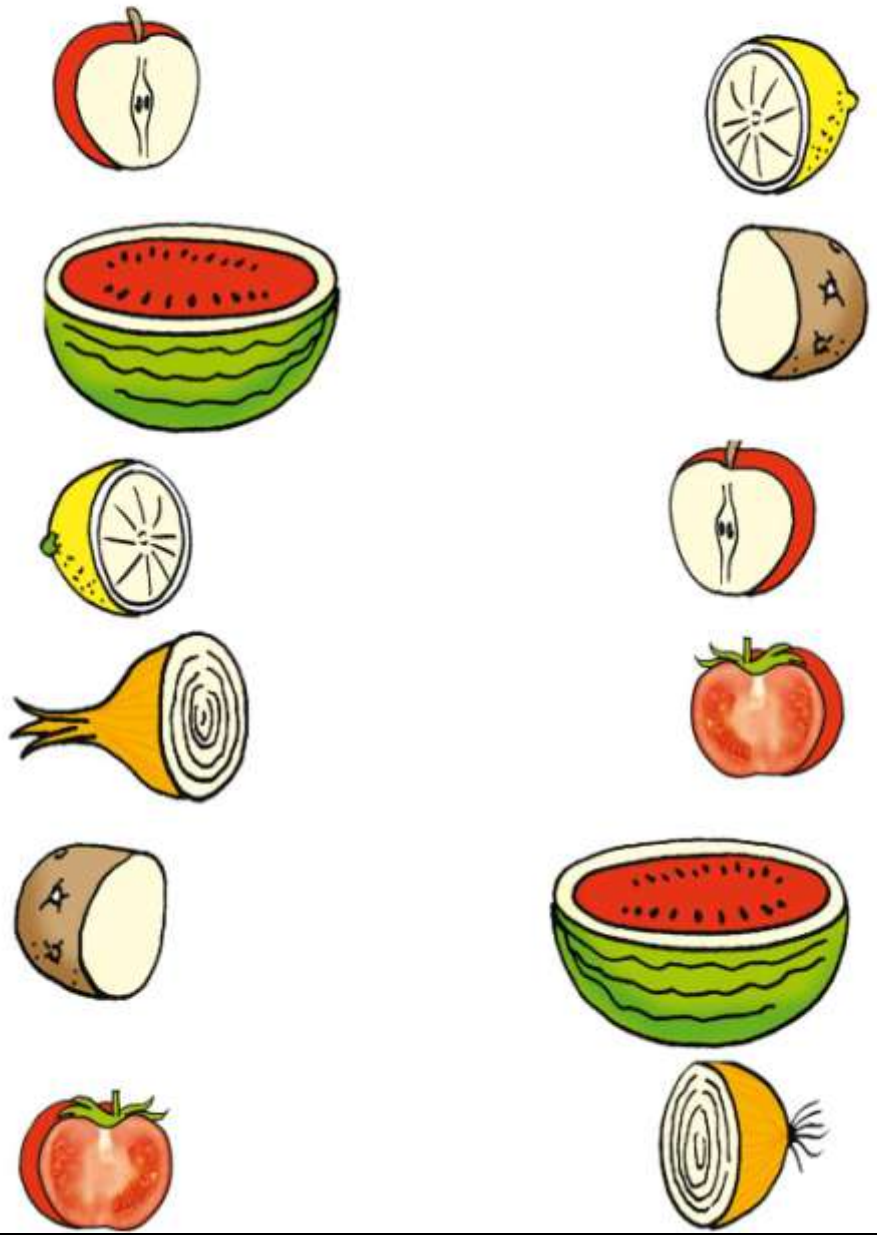

Aşağıdaki yarımların bütün oluşturacak şekilde eşleştiriniz.

6.

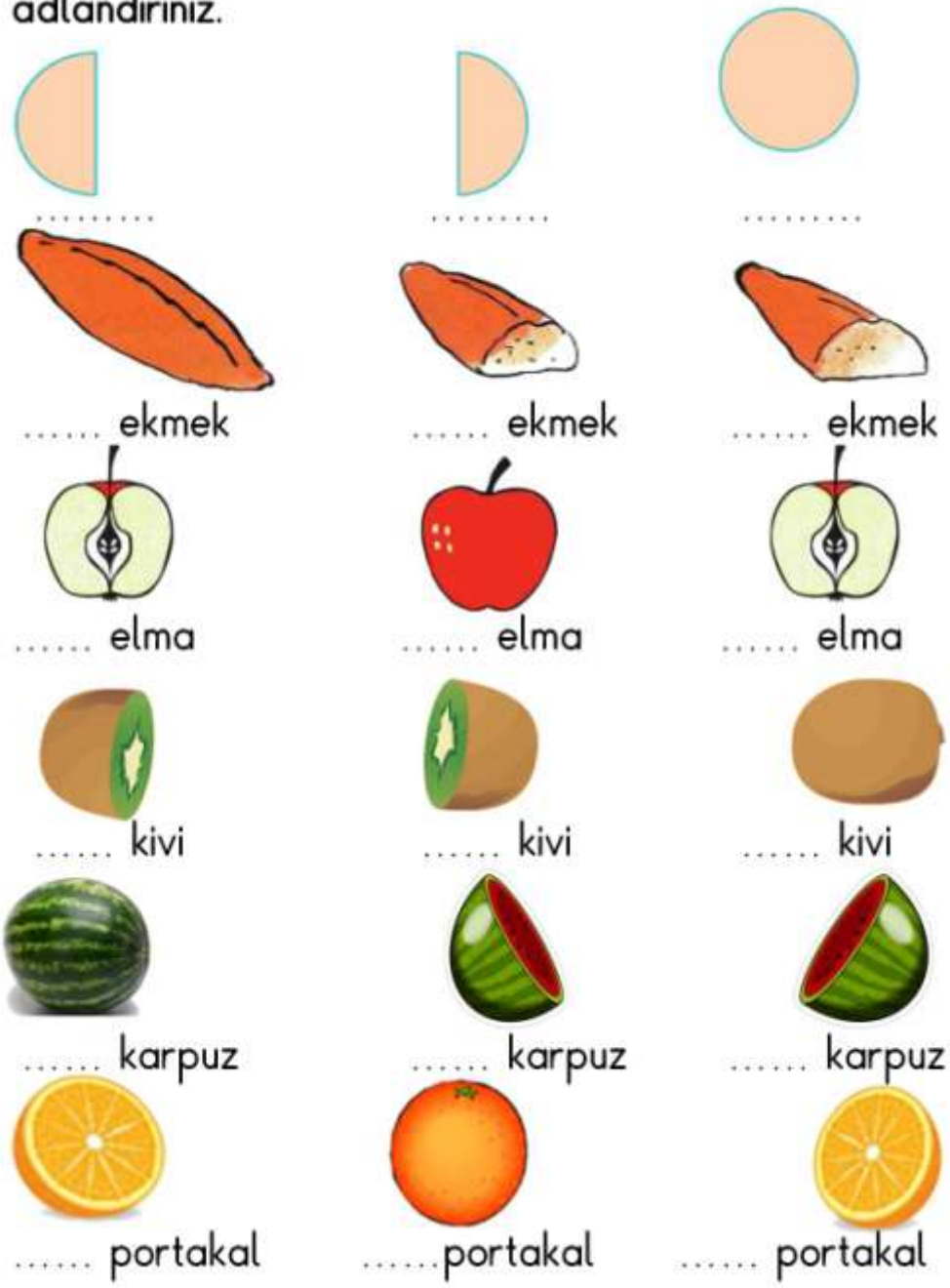

Aşağıdaki varlıkları yarım ve bütün olarak adlandırınız.