KESİRLER -2-

Aşağıdaki şekillerin bütününü boyayınız.

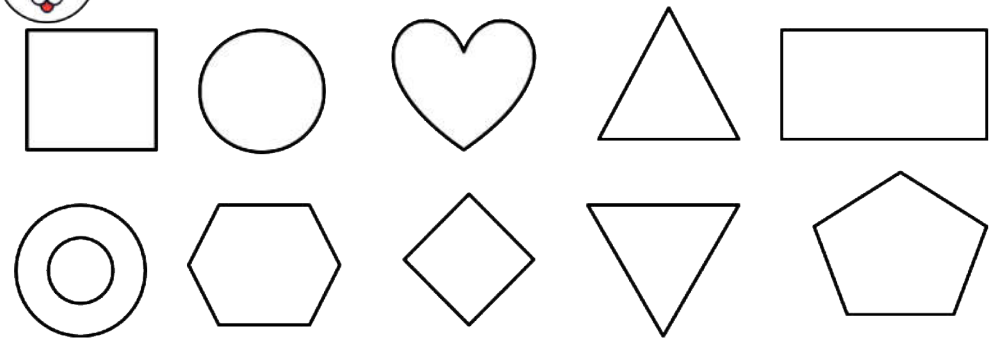

Aşağıdaki şekillerin yarısını boyayınız.

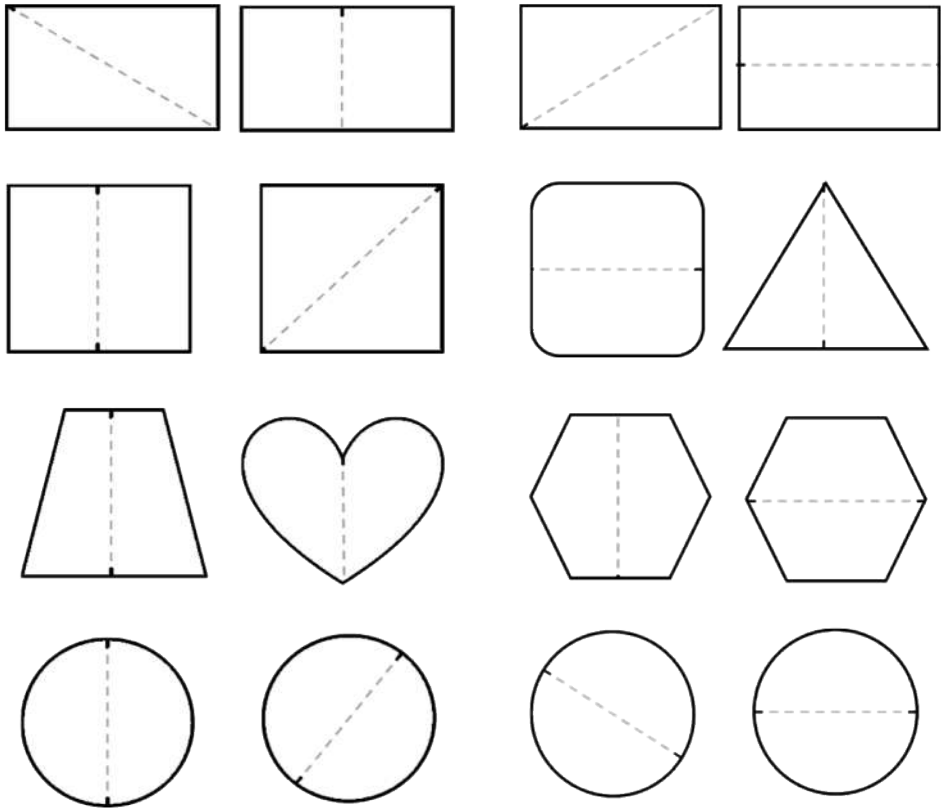

Aşağıdaki şekillerin yarısını farklı şekillerde çizerek boyayınız.

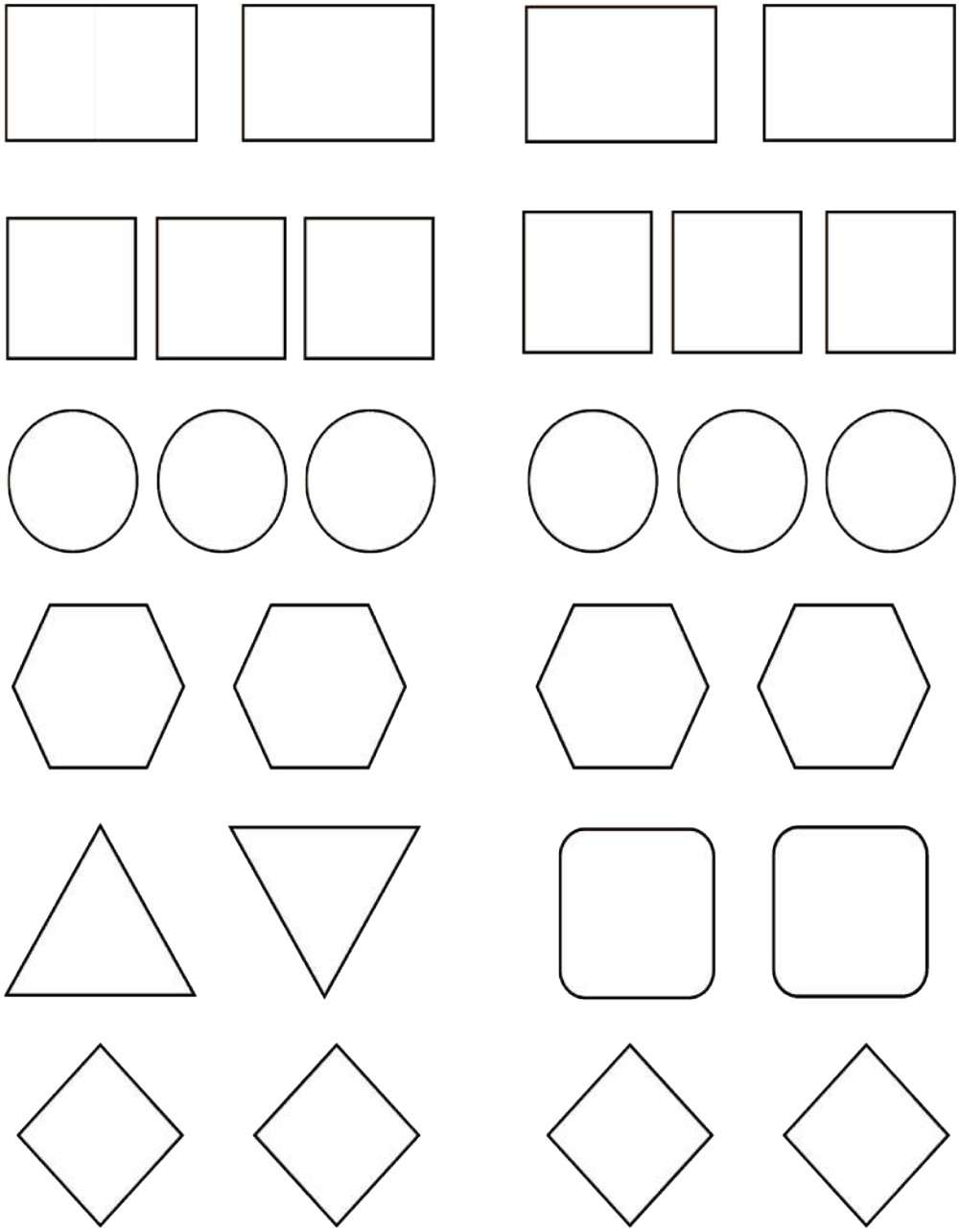

Aşağıdaki varlıkları "bütün" ve "yarım" olarak belirtiniz.

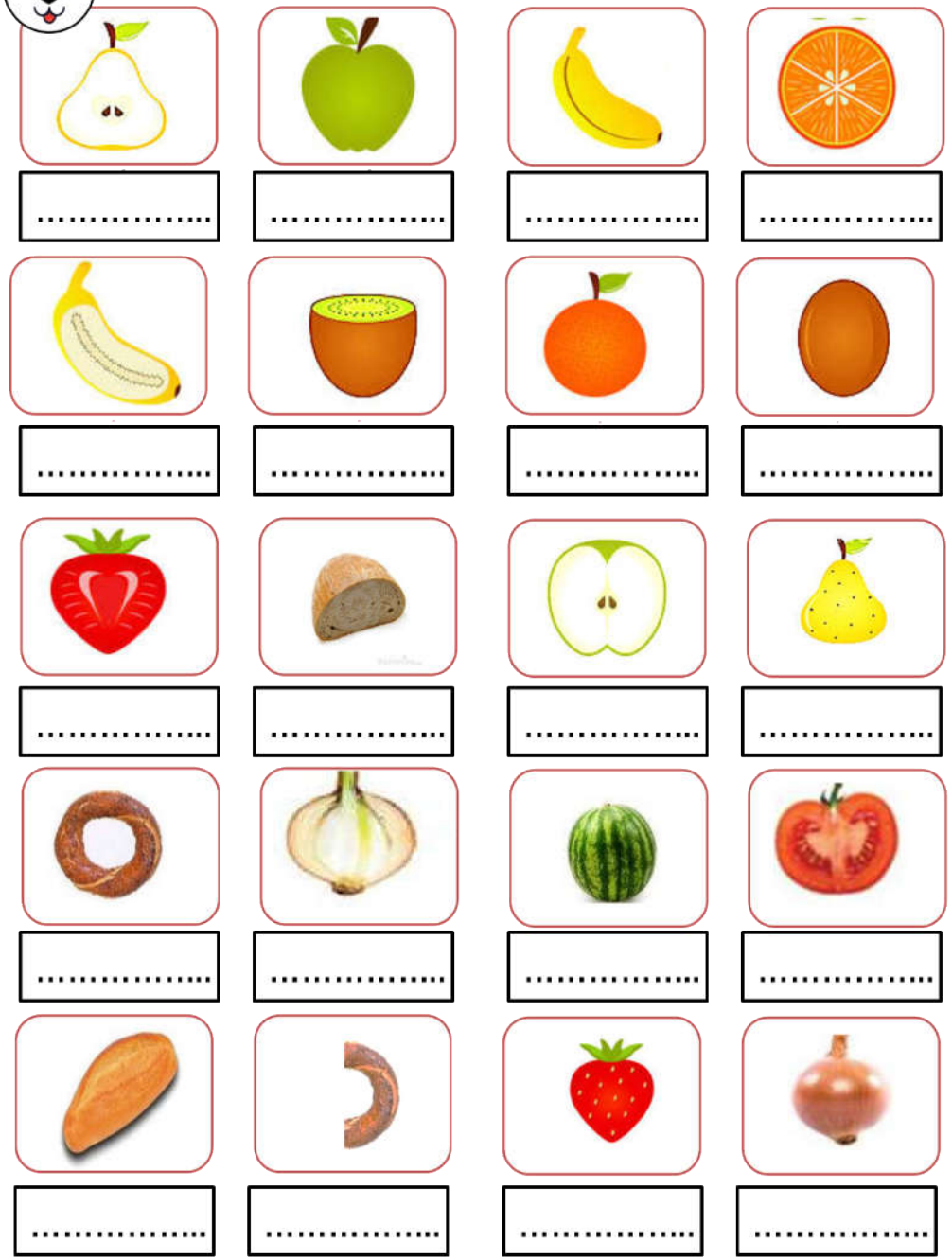

Aşağıda verilen yarımların kaç bütün ettiklerini altlarına yazınız.

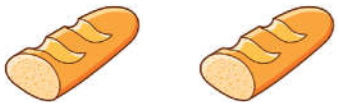

..... yarım ..... bütün eder.

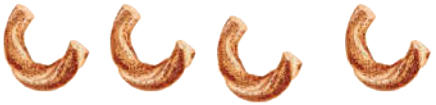

..... yarım ..... bütün eder.

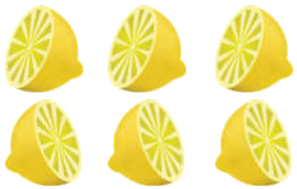

..... yarım ..... bütün eder.

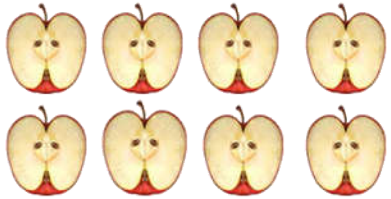

..... yarım ..... bütün eder.

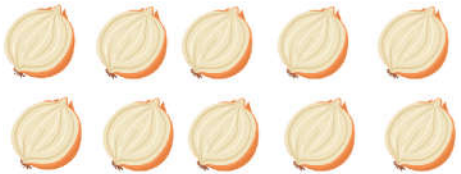

..... yarım ..... bütün eder.

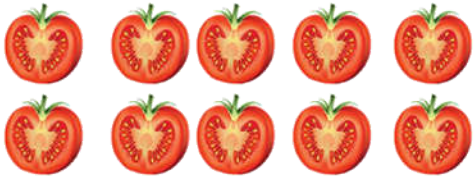

..... yarım ..... bütün eder.

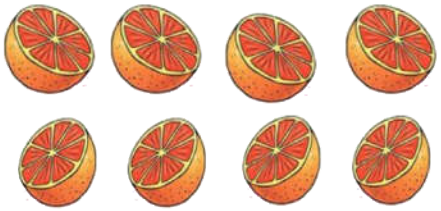

..... yarım ..... bütün eder.

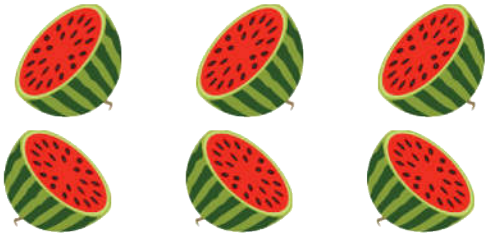

..... yarım ..... bütün eder.